Ur

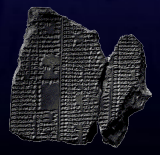

© Marie Desmares

Qui sont ces hommes ?

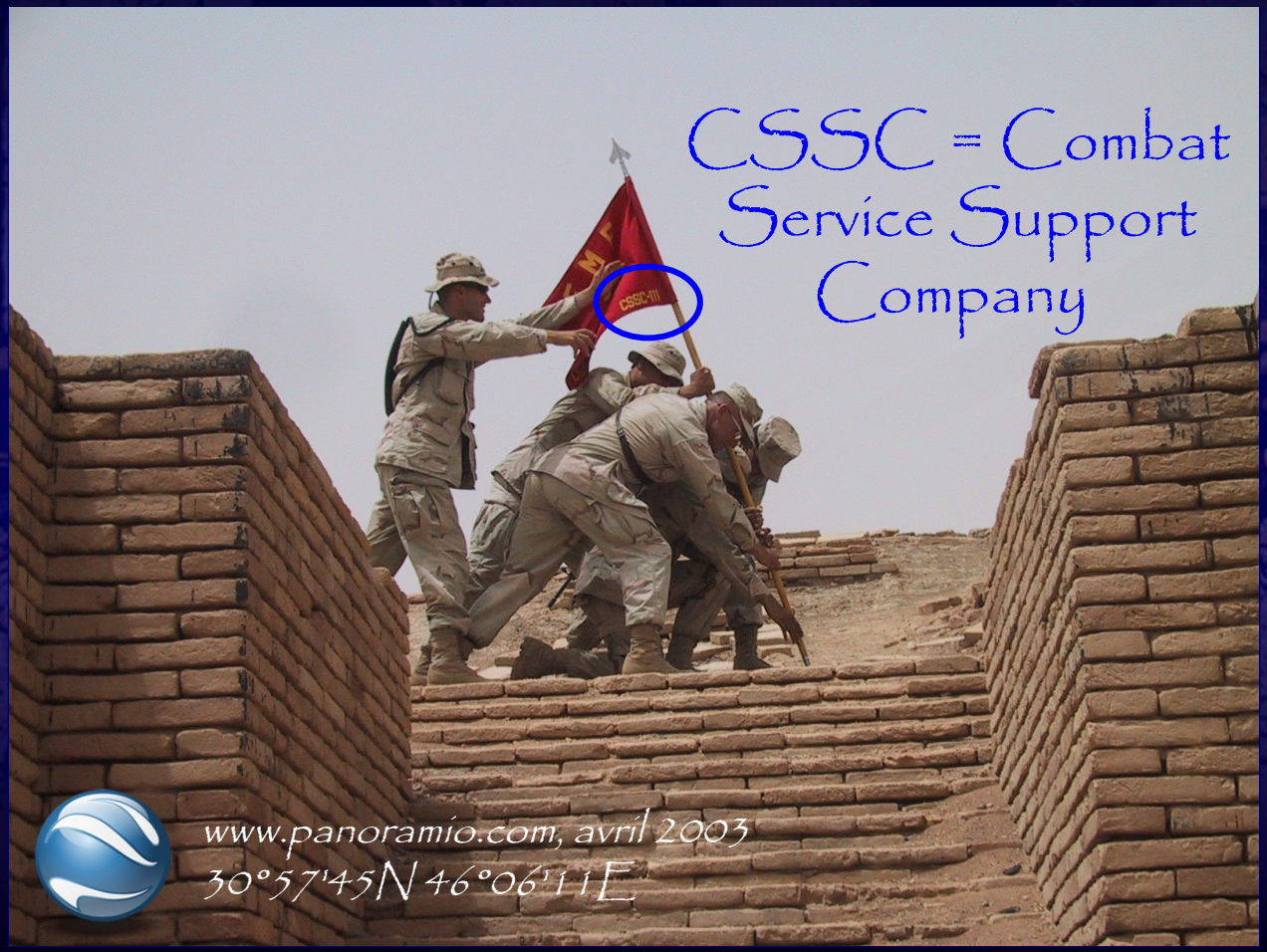

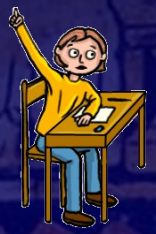

Où cette photographie a-t-elle pu être prise ?

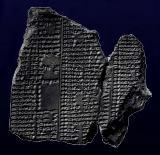

© Marie Desmares

Identifie les éléments du site de Ur sur cette maquette

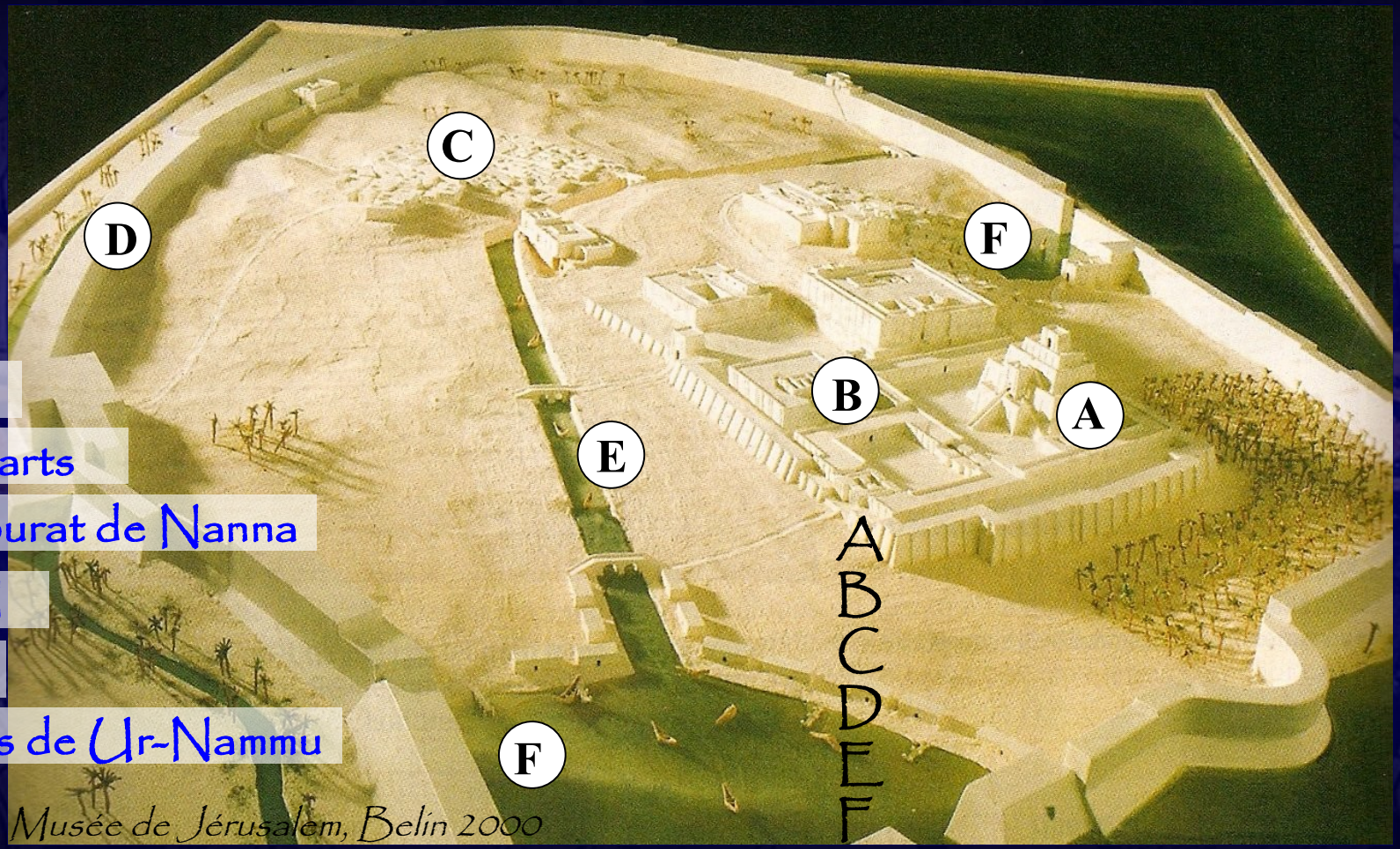

Musée de Jérusalem, Belin 2000

port

remparts

ziggourat de Nanna

canal

ville

palais de Ur-Nammu

© Marie Desmares

Voici le plan de la ville de Ur

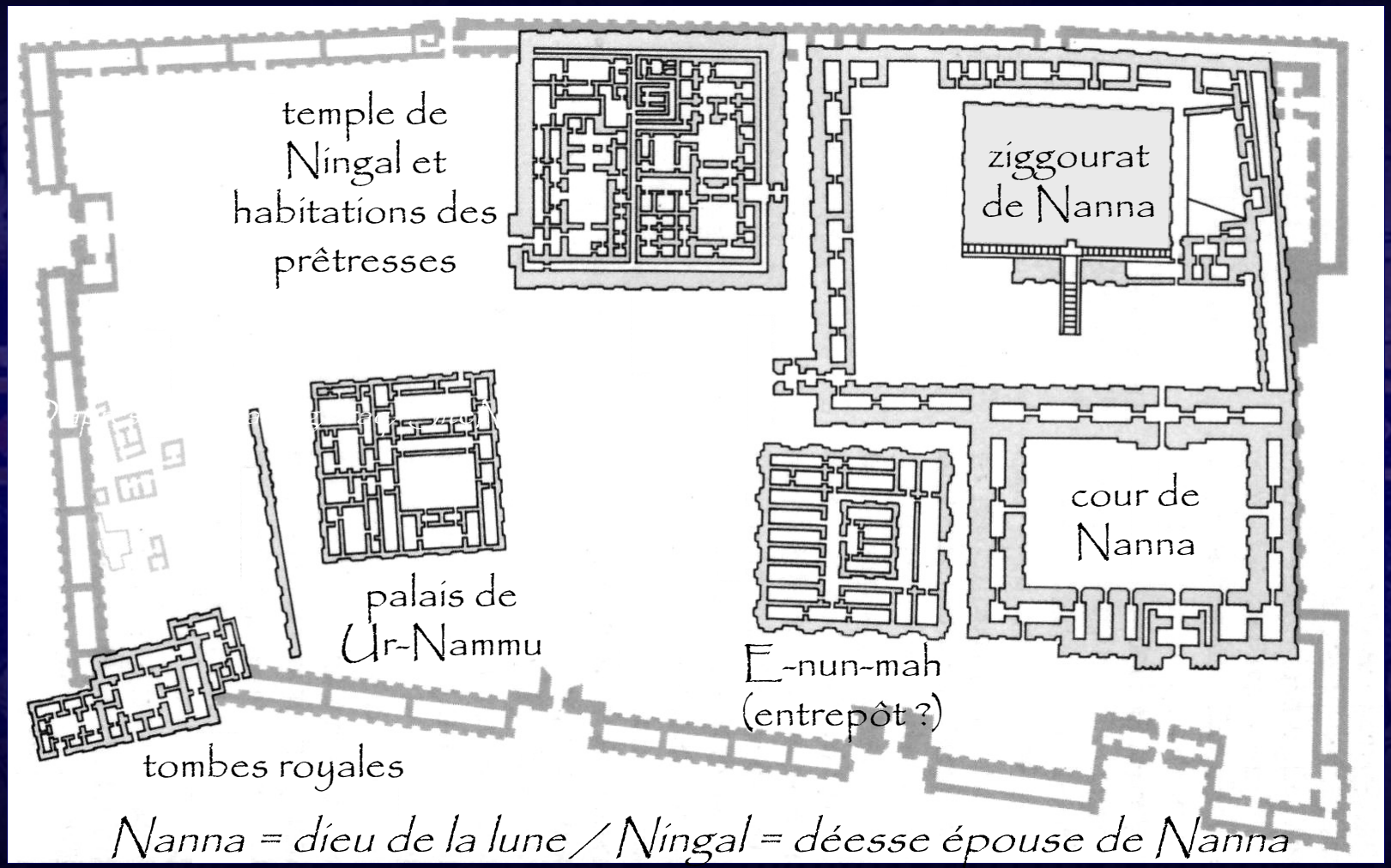

Nanna = dieu de la lune / Ningal = déesse épouse de Nanna

© Marie Desmares

Identifie les éléments du site de Ur sur cette maquette

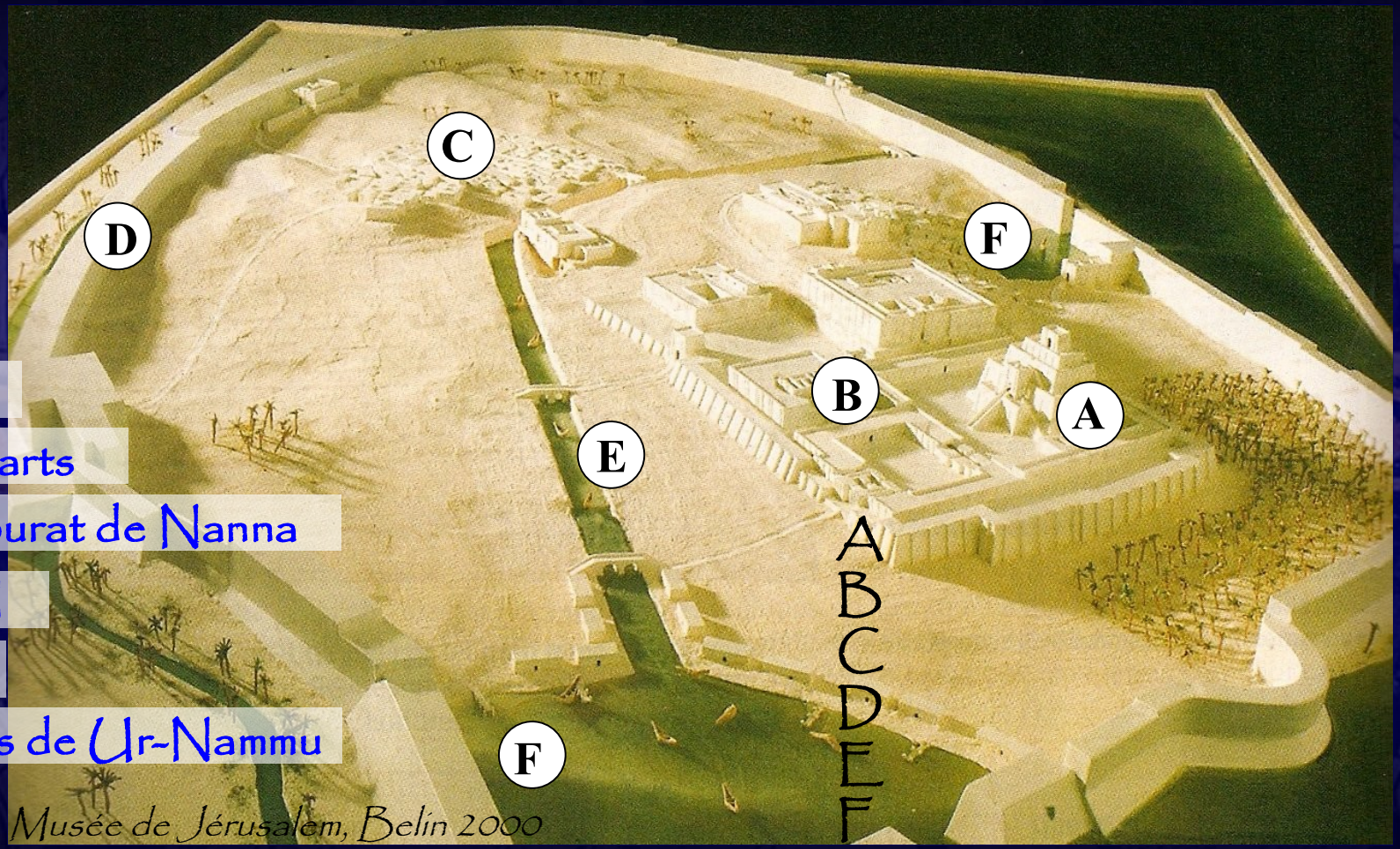

Musée de Jérusalem, Belin 2000

port

remparts

ziggourat de Nanna

canal

ville

palais de Ur-Nammu

© Marie Desmares

Voici la correction

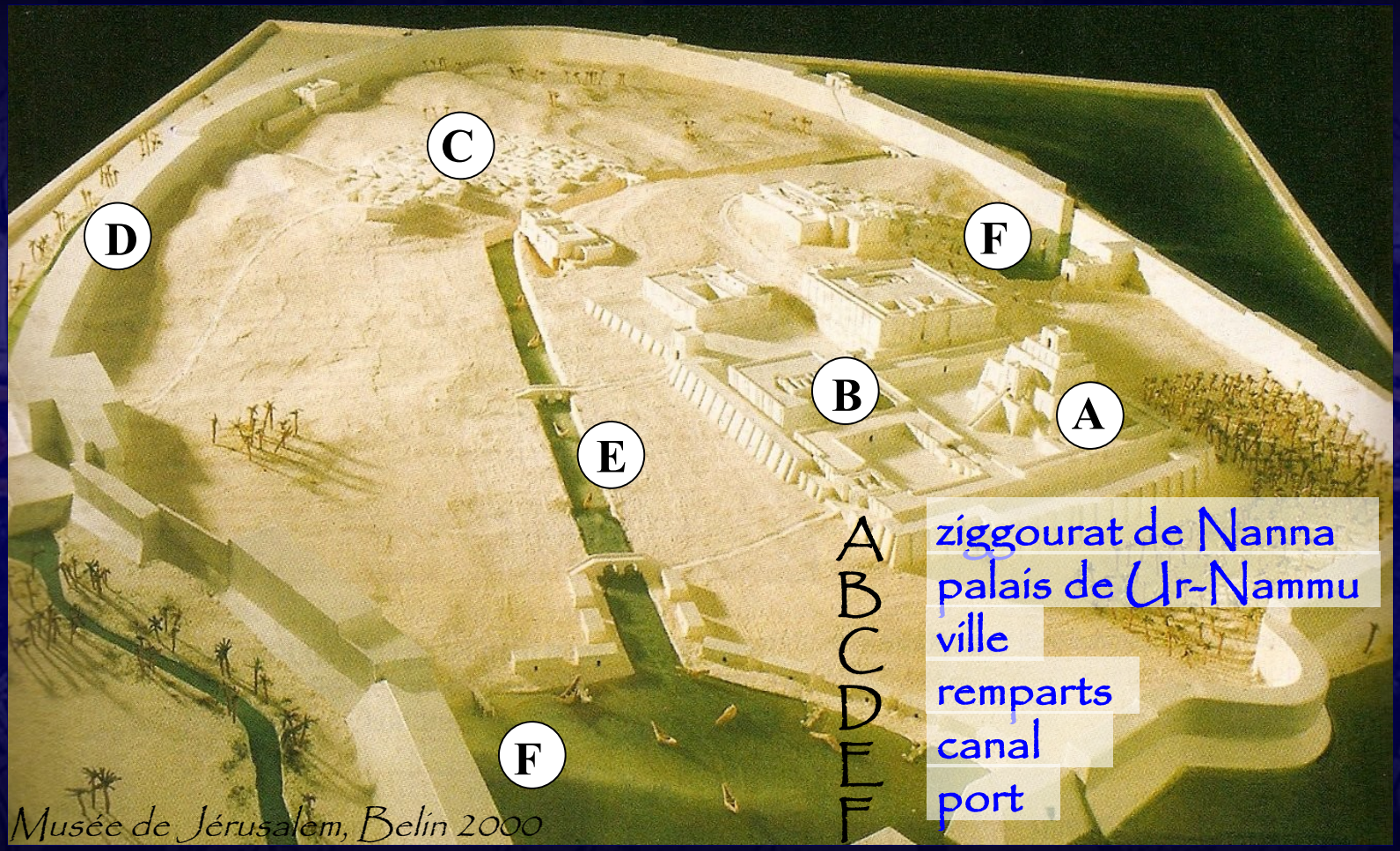

© Marie Desmares

Voici une reconstitution de la ziggourat de Ur.
Le principal matériau utilisé est la brique d'argile (crue ou cuite).
Décris cette ziggourat (lieu, taille, matériau, forme).

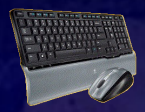

Saisis ici ta réponse.

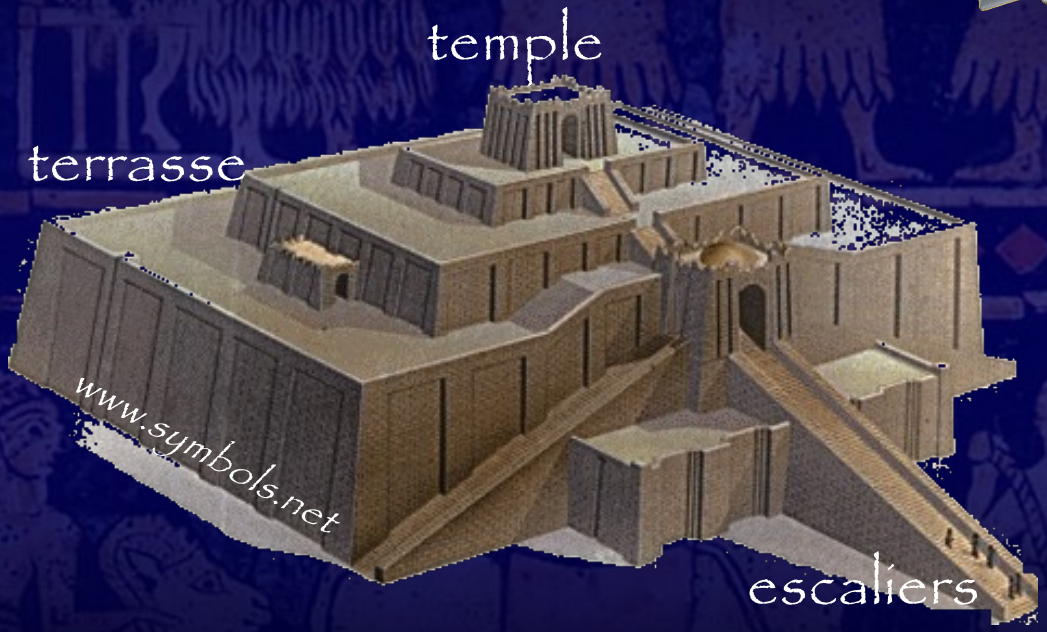

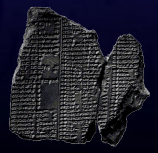

© Marie Desmares

Voici la correction

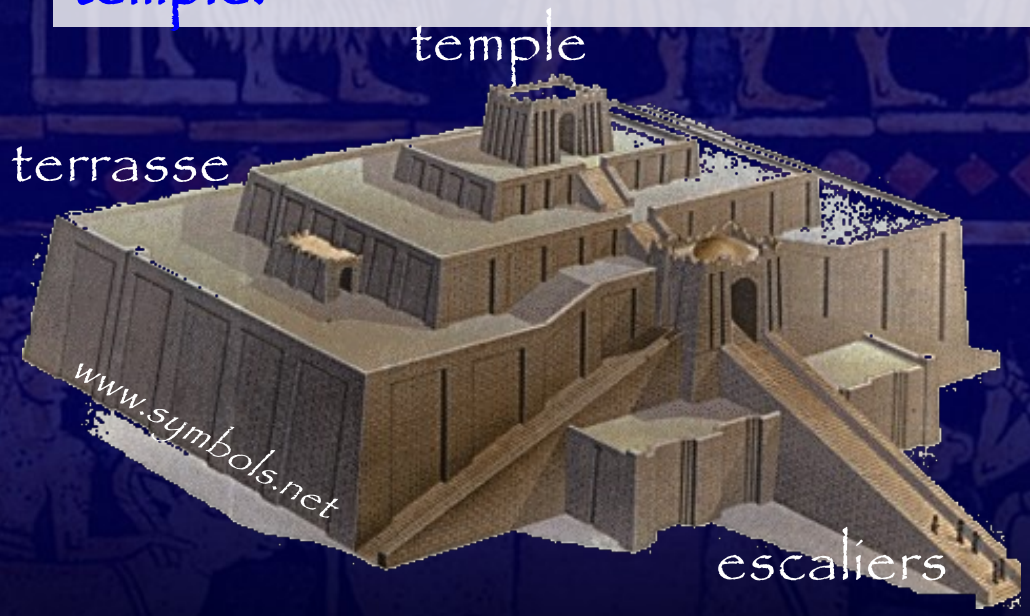

La ziggourat est située sur une esplanade qui domine la ville de Ur. C'est un bâtiment d'aspect monumental, en briques d'argile et en forme de pyramide. Au sommet se trouve un temple.

© Marie Desmares

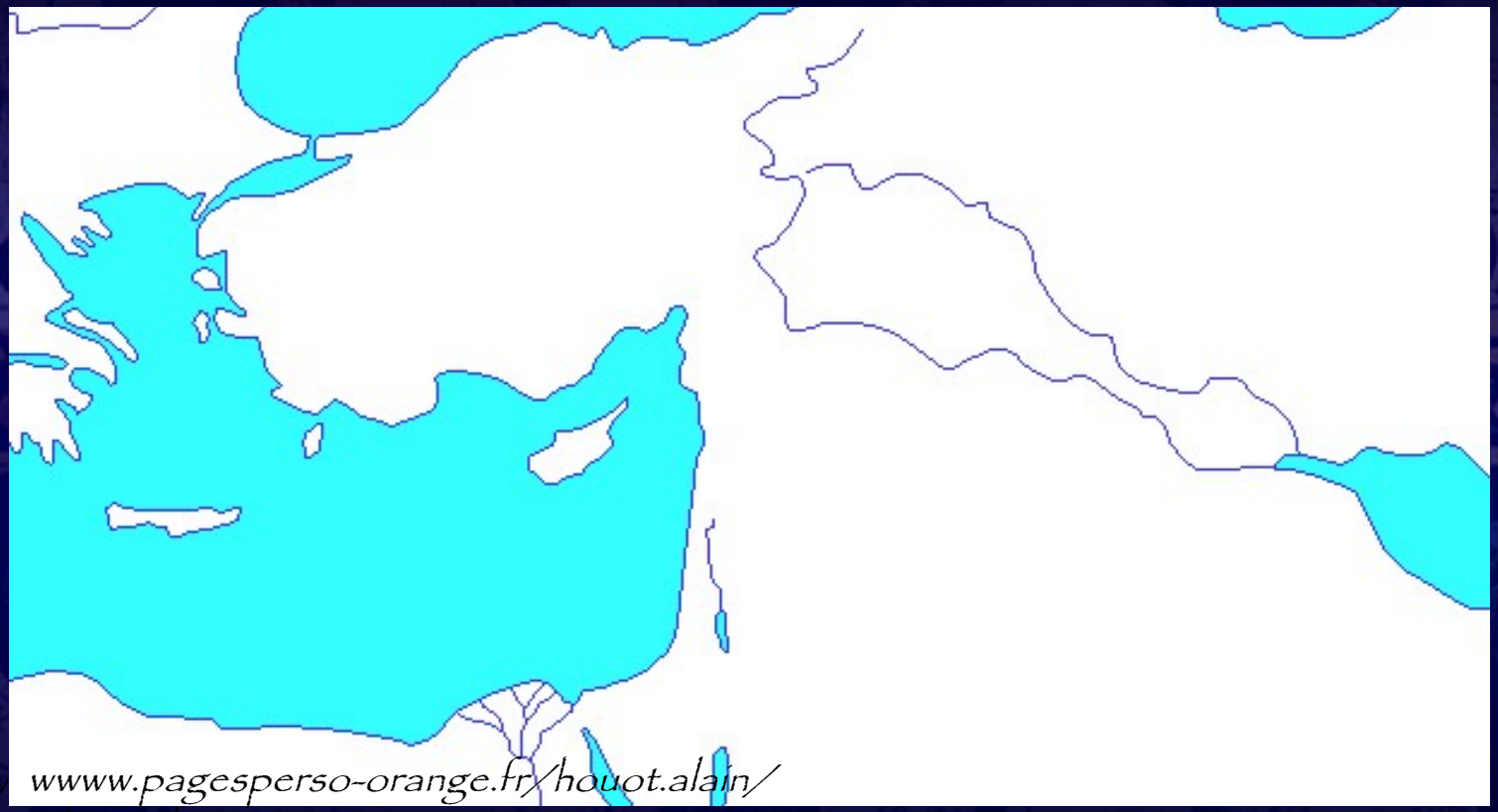

Voici une carte permettant de localiser Ur.
Place les mers et les fleuves en minuscules bleues.

© Marie Desmares

Voici la correction

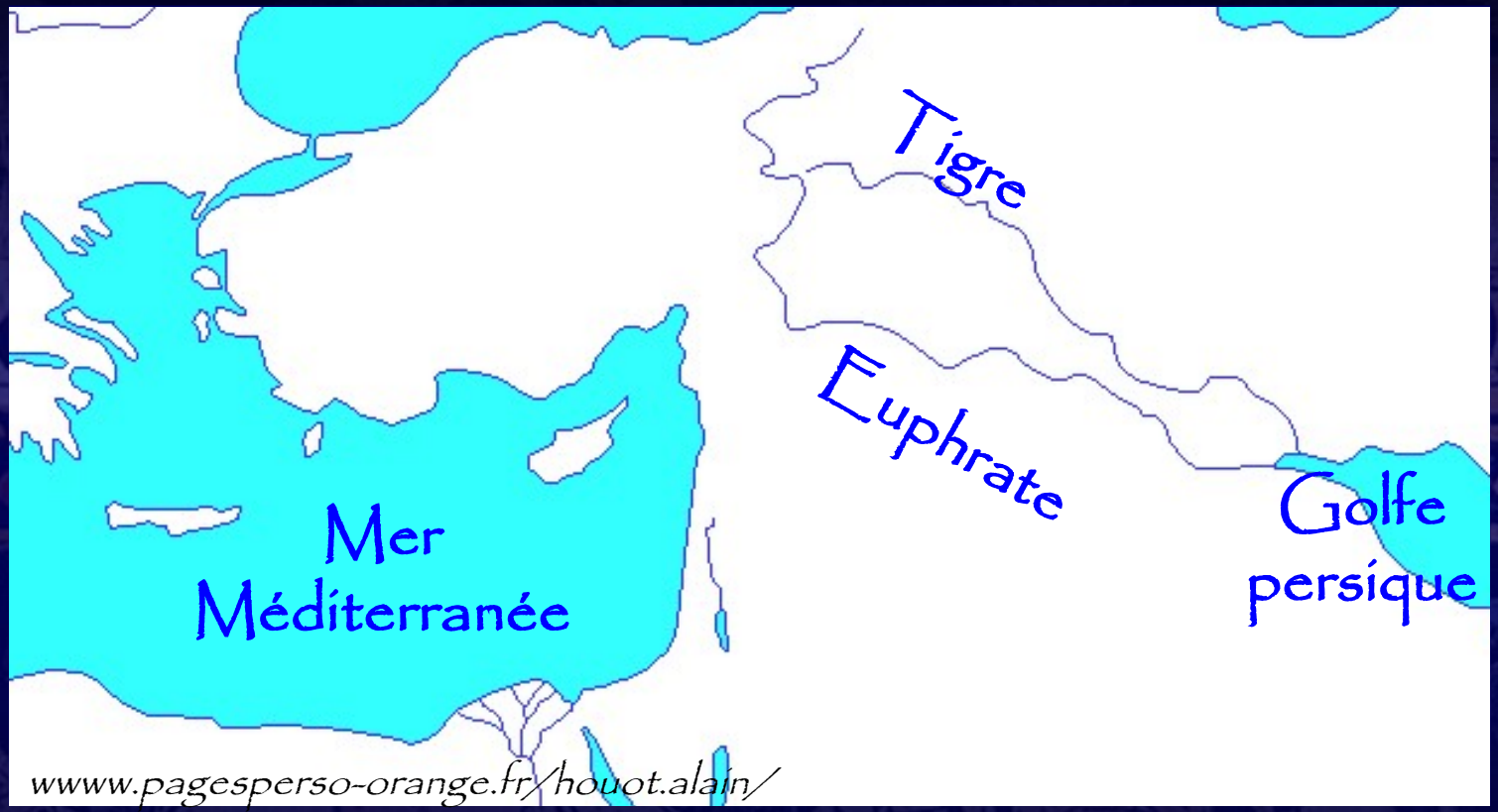

© Marie Desmares

Place la région délimitée par deux fleuves en minuscules noires et colorie-la en vert

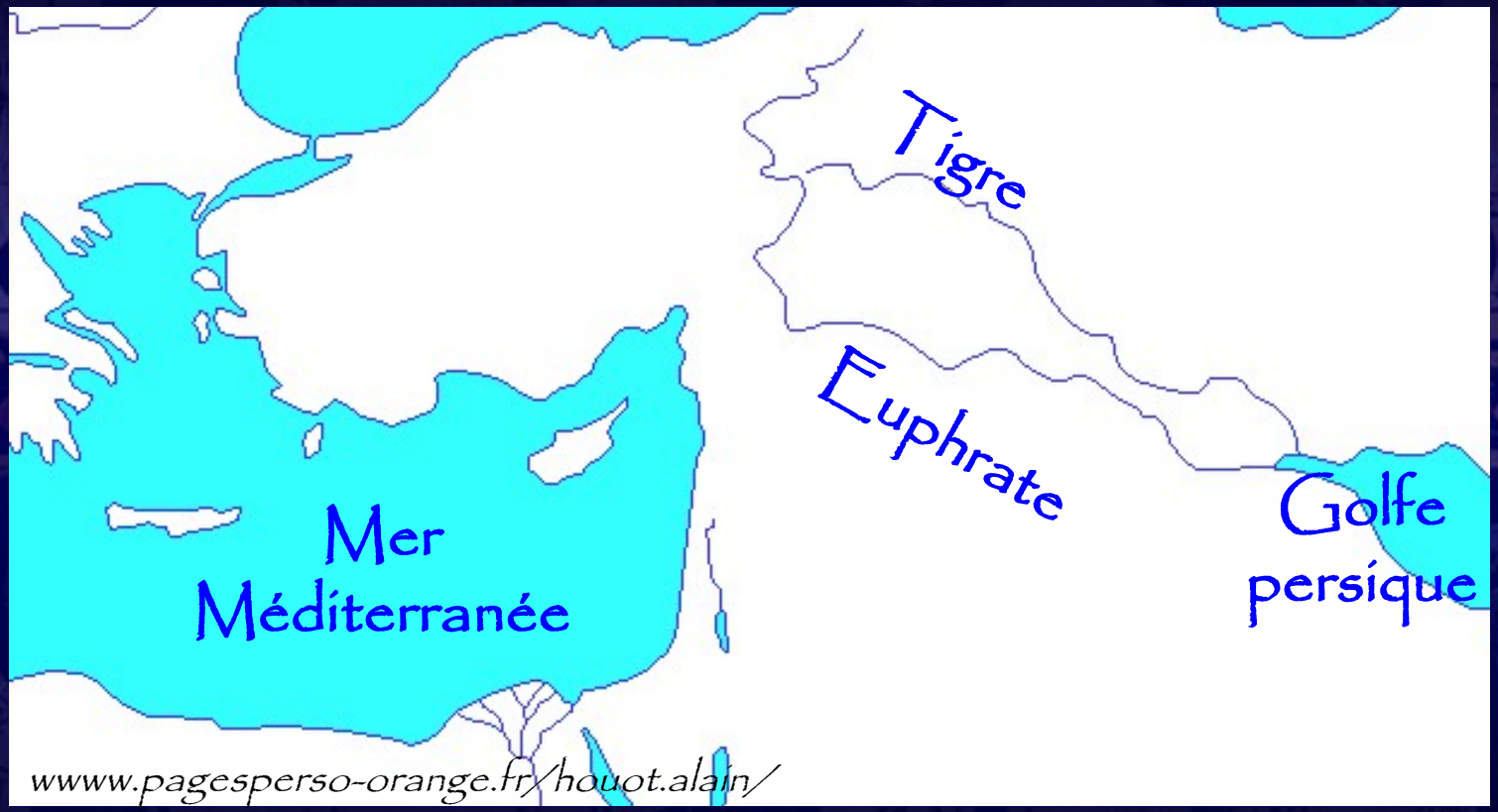

© Marie Desmares

Voici la correction

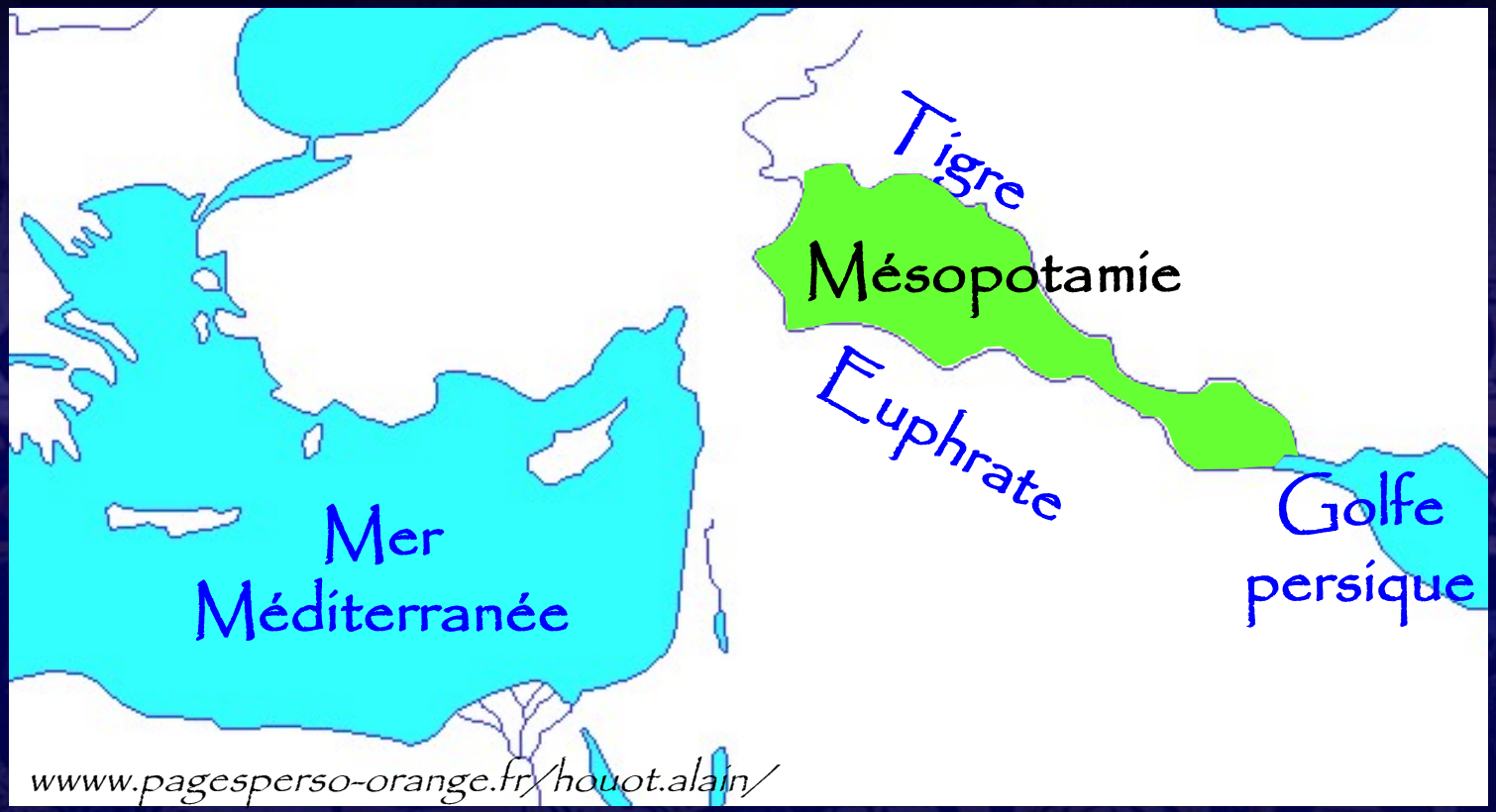

© Marie Desmares

Place Ur en minuscules noires

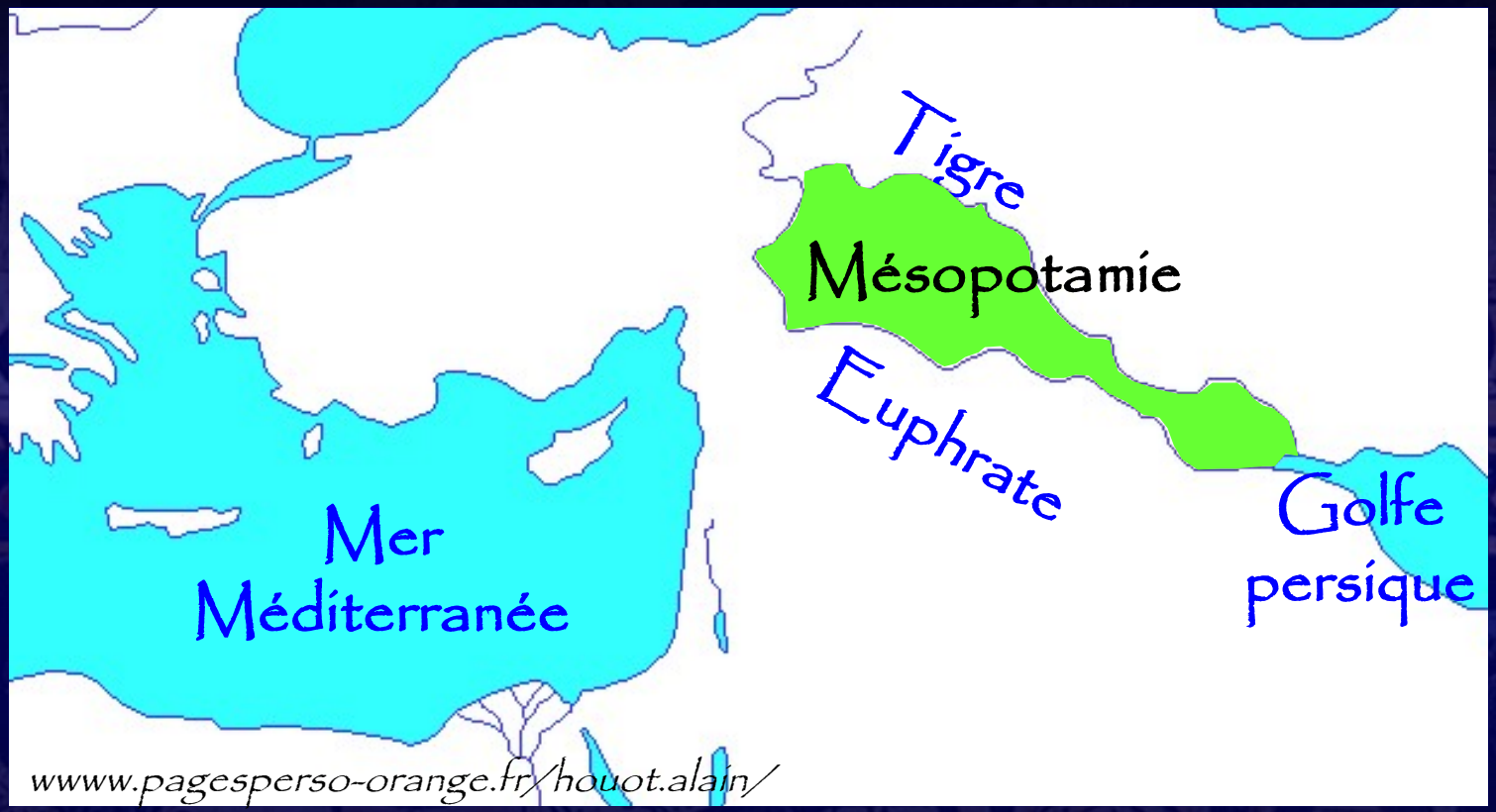

© Marie Desmares

Voici la correction

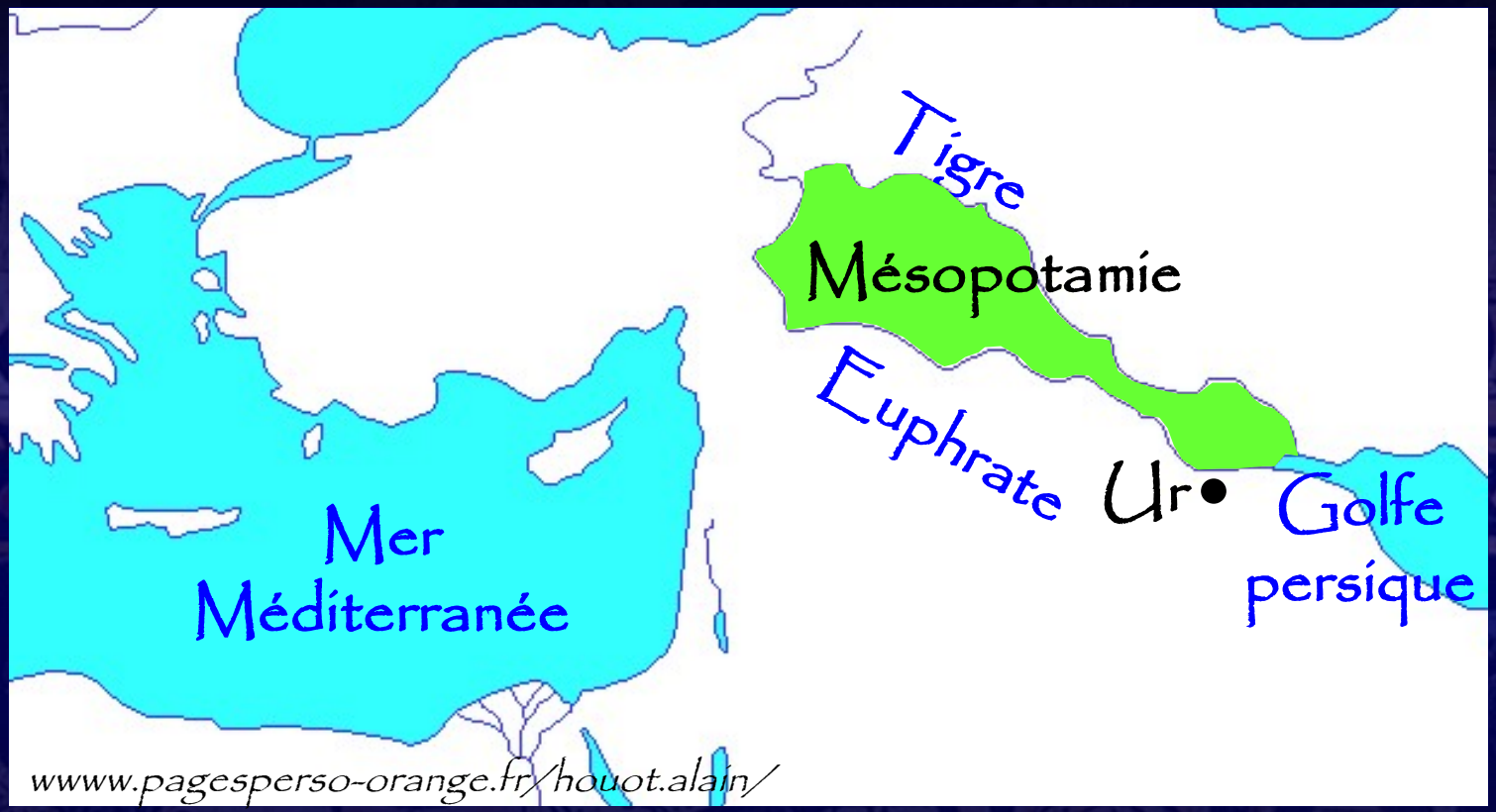

© Marie Desmares

Pour dater Ur, choisis-en un élément caractéristique et cherches-en la date sur internet

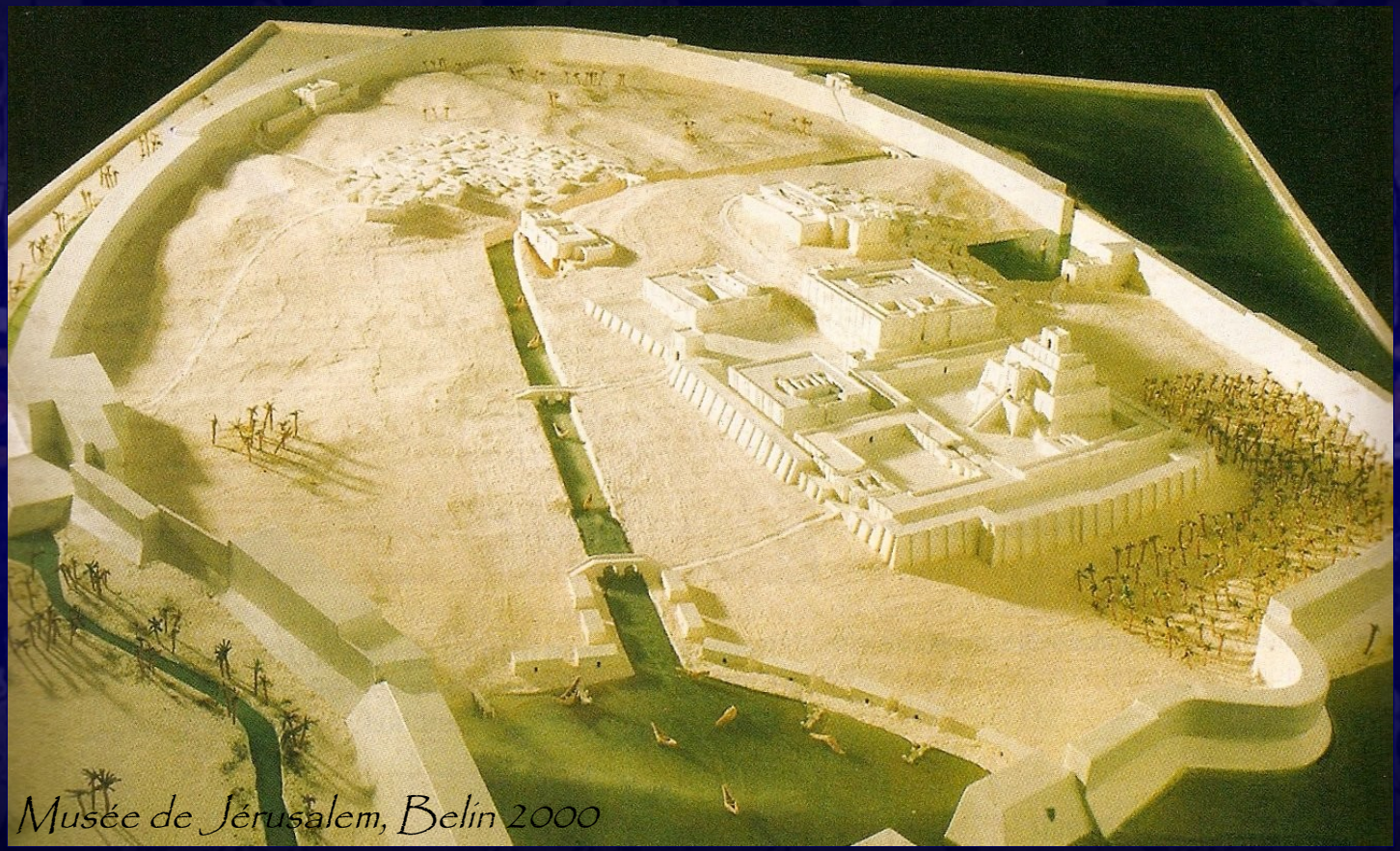

Musée de Jérusalem, Belin 2000

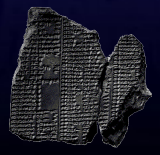

© Marie Desmares

Trace un trait vertical rouge sur cet axe chronologique afin de dater Ur

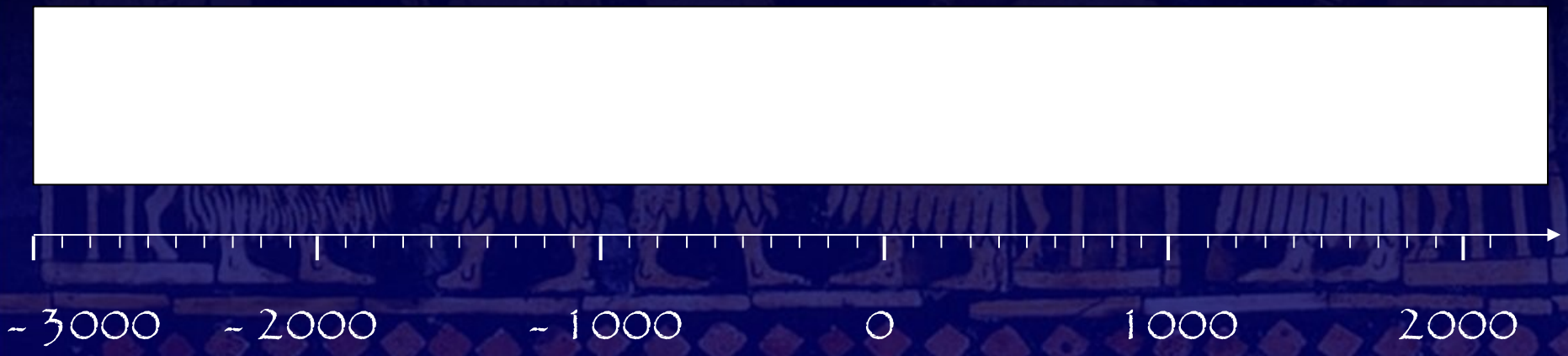

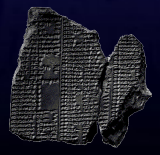

© Marie Desmares

Voici la correction

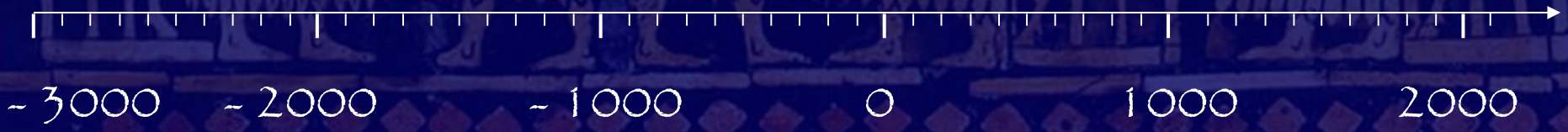

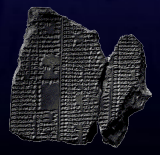

Ur (vers 2100 avant J.-C.)

© Marie Desmares

Complète le titre du TD

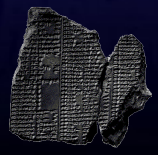

TD 1 : Ur au .....

.....

© Marie Desmares

Voici la correction

TD 1 : Ur au IIIe millénaire avant J.-C.

© Marie Desmares

Qui gouverne Ur ?

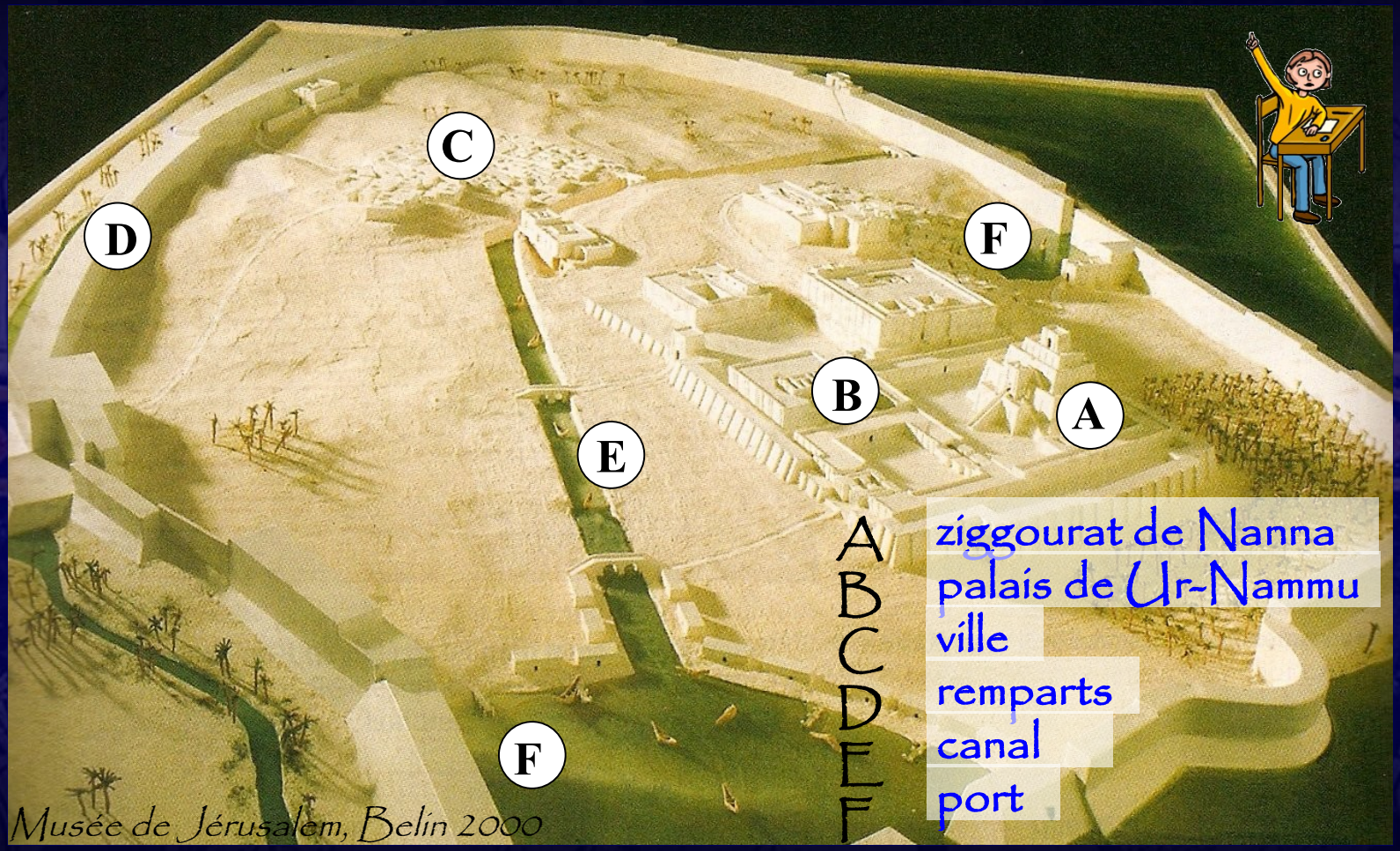

© Marie Desmares

Comment connaît-on le nom du roi de Ur ?

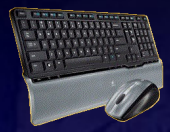

Saisis ici ta réponse

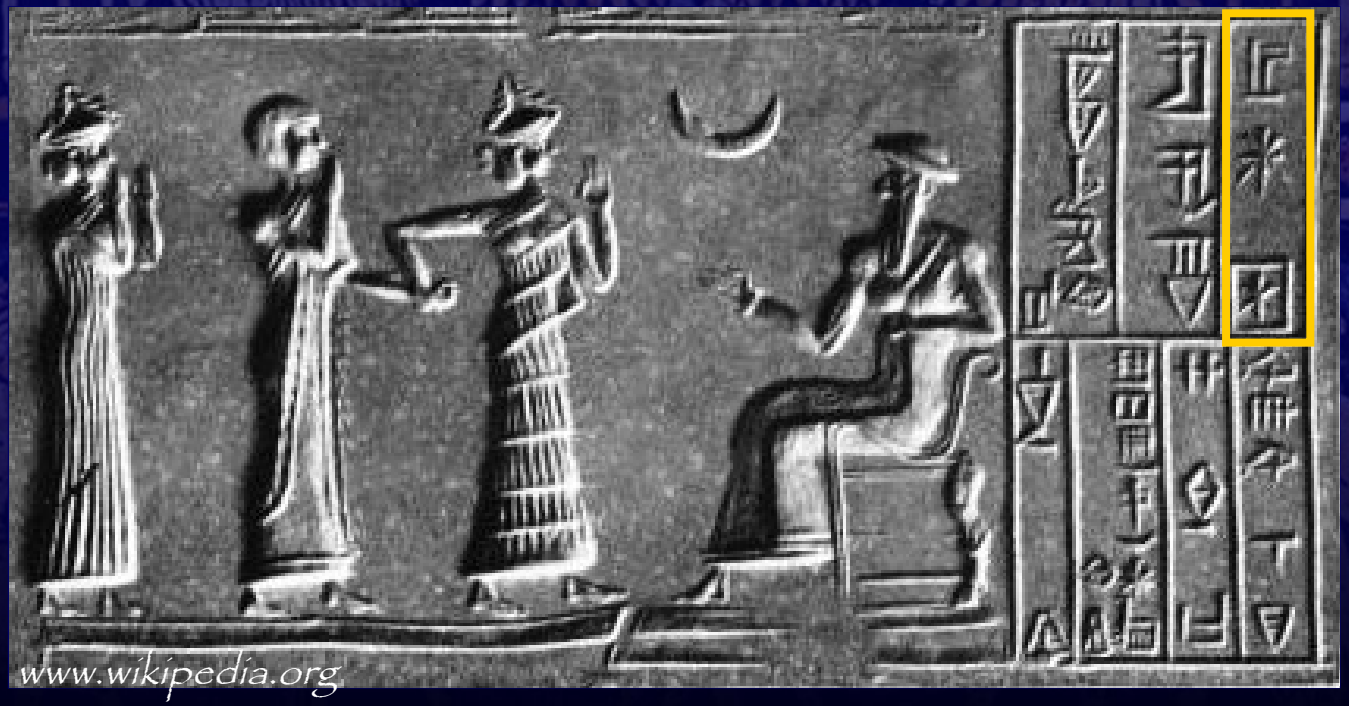

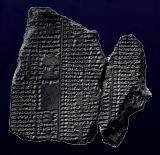

© Marie Desmares

Voici la correction

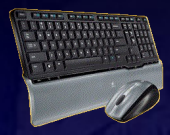

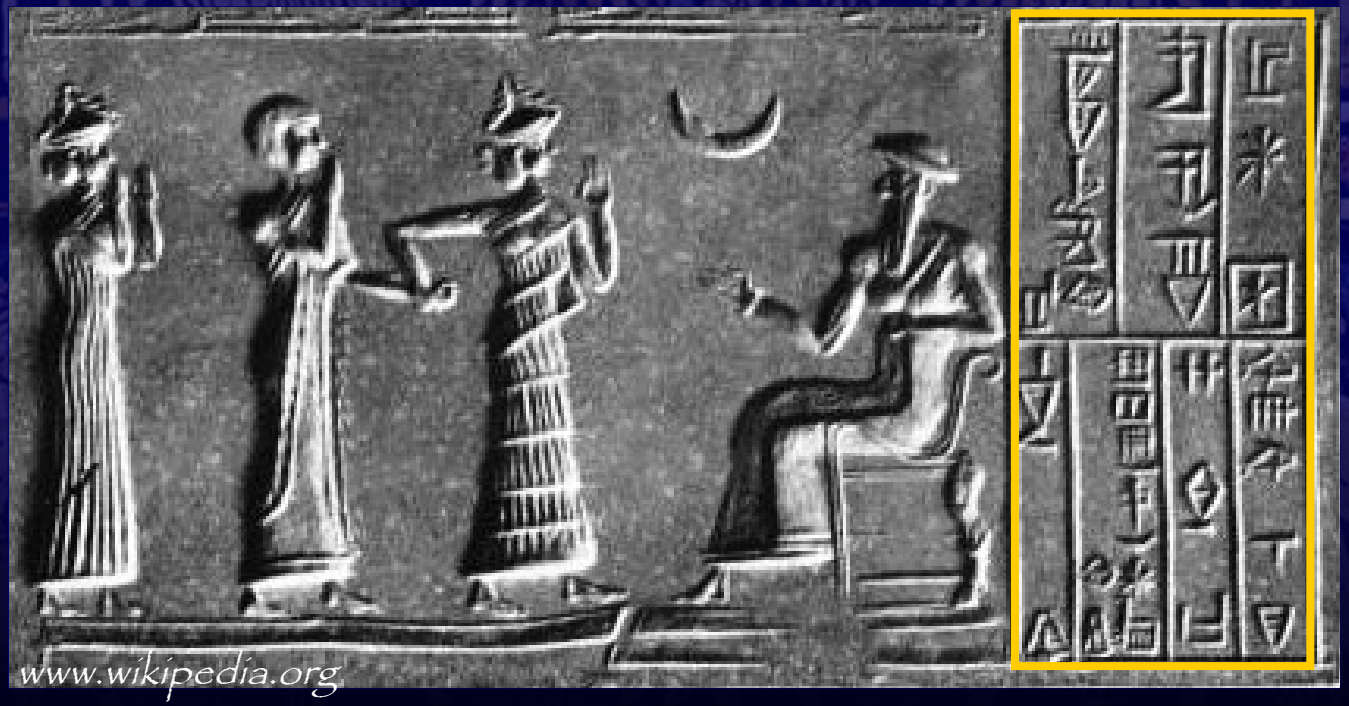

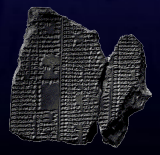

Le roi Ur-Nammu (2112-2094 avant J.-C.) est connu grâce aux textes écrits : les Mésopotamiens connaissent l'écriture.

© Marie Desmares

Pour qui et pourquoi a-t-on fait édifier les principaux monuments ?

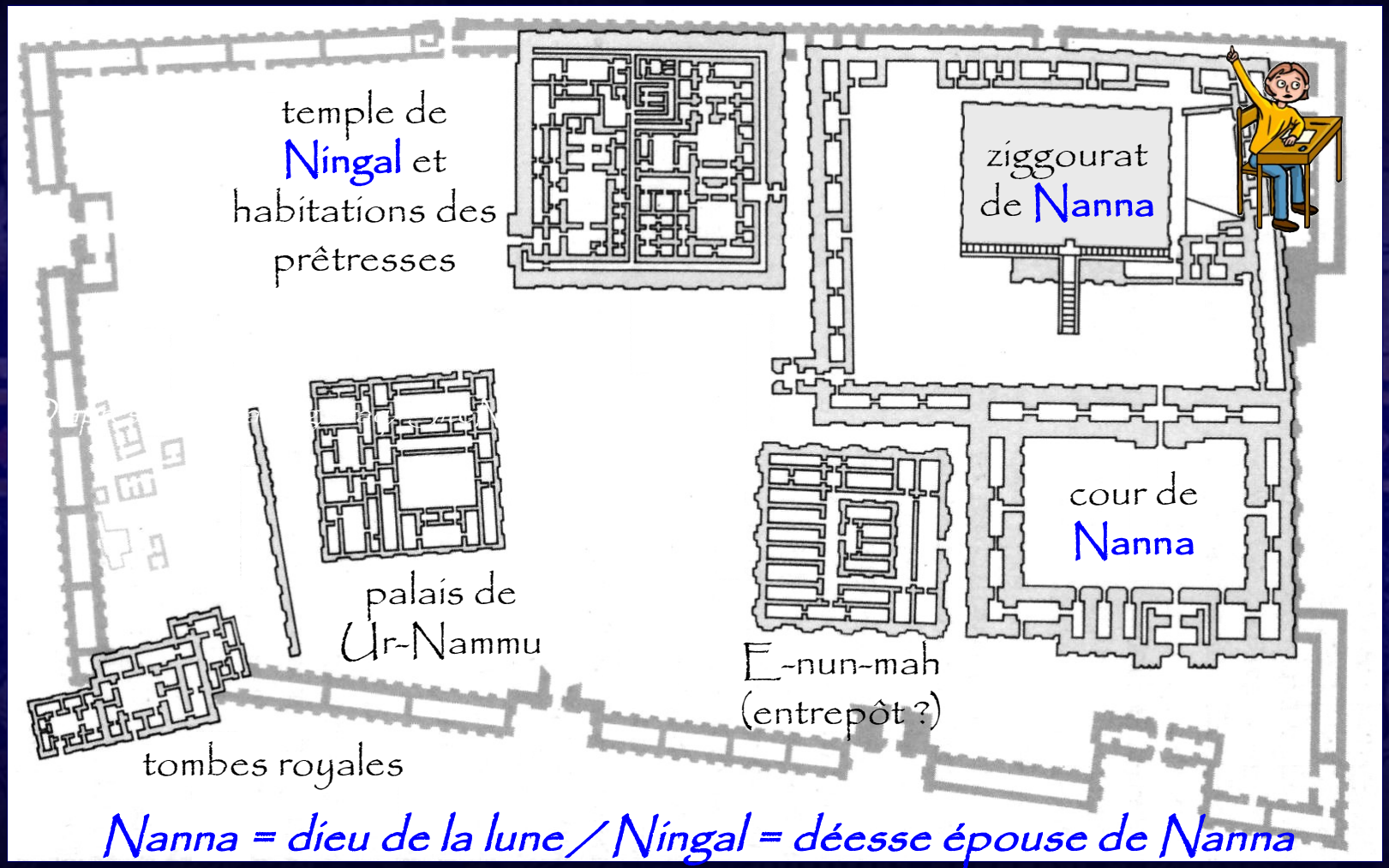

Nanna = dieu de la lune / Ningal = déesse épouse de Nanna

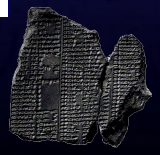

© Marie Desmares

Voici la reconstitution d'une cérémonie en l'honneur du dieu Lune Nanna sur la ziggourat de Ur

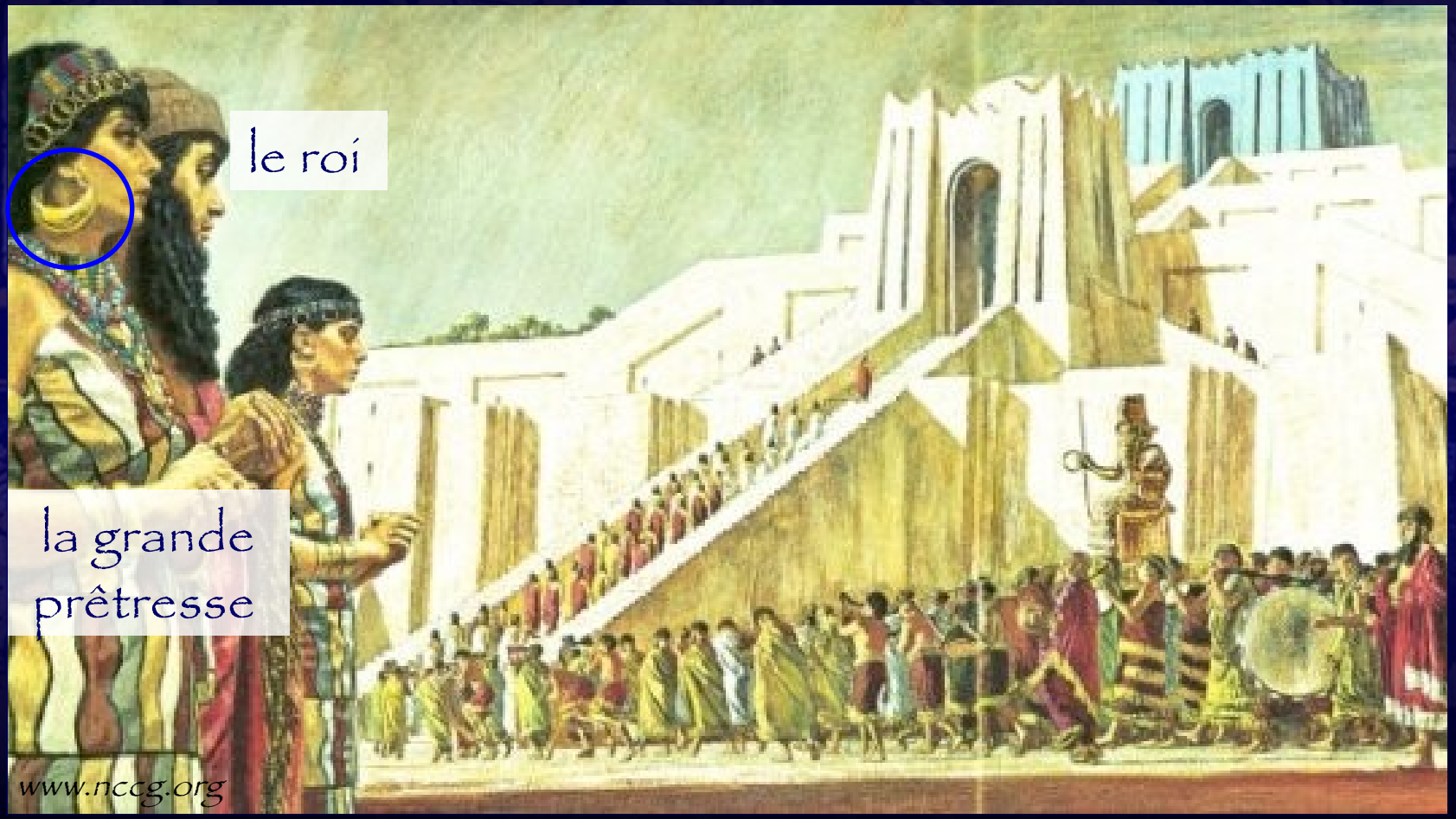

© Marie Desmares

Réponds par écrit à la question

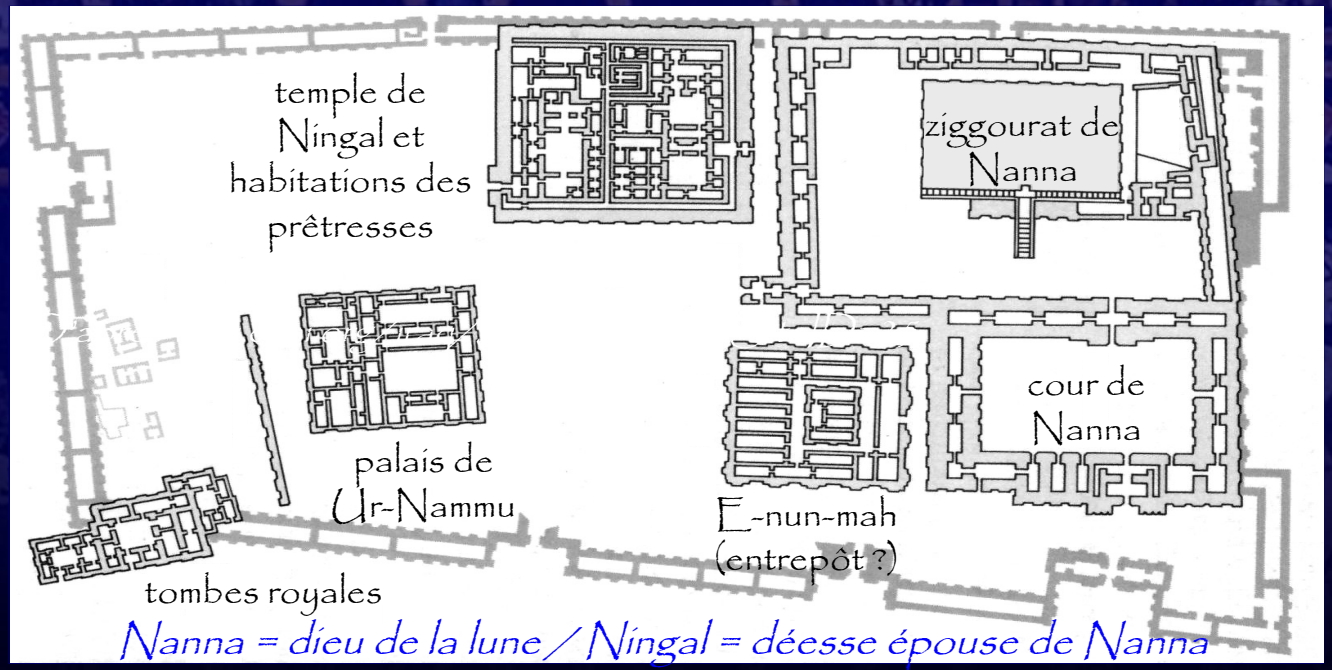

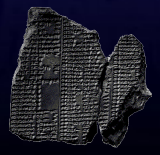

« Pour qui et pourquoi a-t-on fait édifier les principaux monuments ? »

Saisis ici ta réponse.

© Marie Desmares

Voici la correction

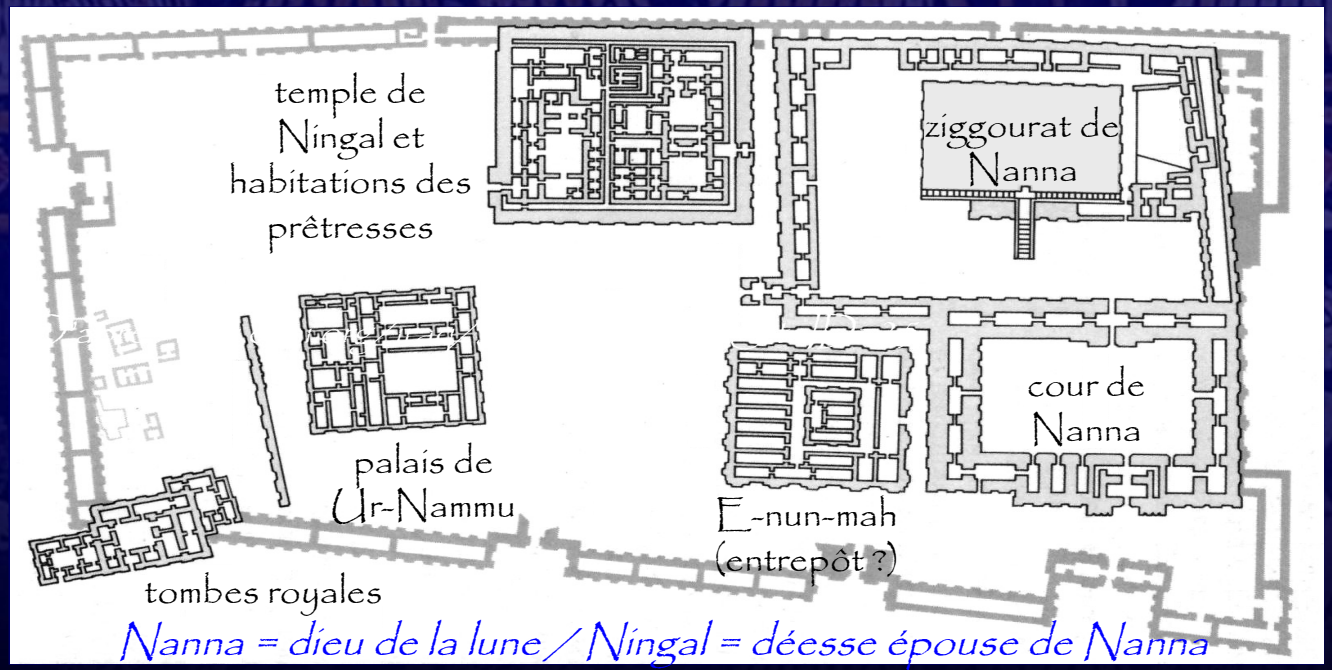

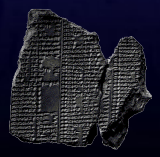

Les dieux protecteurs de la cité (Nanna, dieu de la Lune, et son épouse Ningal) sont honorés dans des bâtiments religieux, notamment la ziggourat.

© Marie Desmares

Comment les habitants de la ville se défendent-ils ?

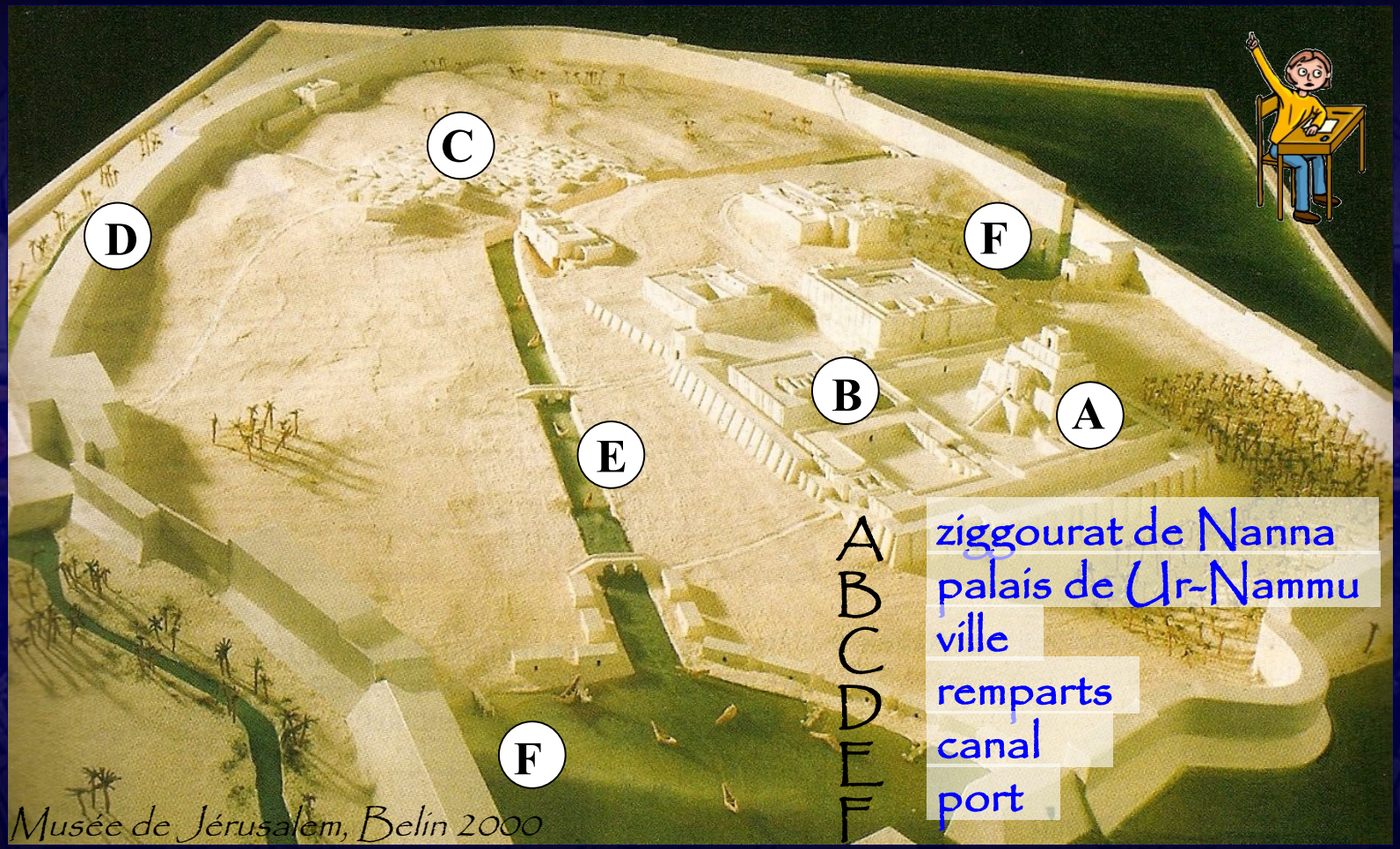

© Marie Desmares

Comment les habitants de la ville se défendent-ils d'après l'étendard d'Ur ?

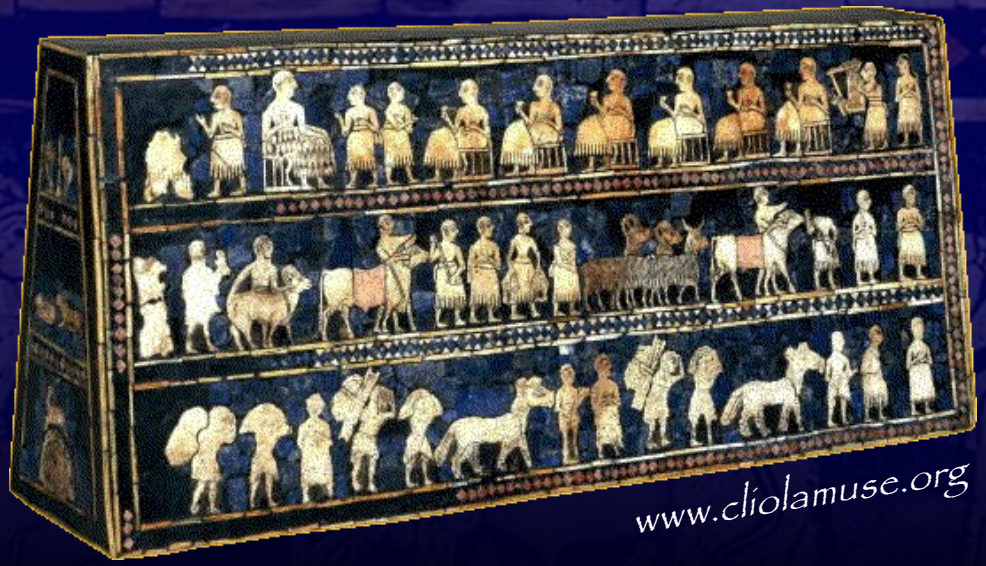

C'est un petit coffre de bois de 27 cm de haut et 48 de long, incrusté d'une mosaïque de nacre, de calcaire rouge et de lapis-lazuli. Il est constitué de deux panneaux, que les historiens ont nommés « Guerre » et « Paix ».

© Marie Desmares

Voici le panneau « Guerre » de l'étendard d'Ur

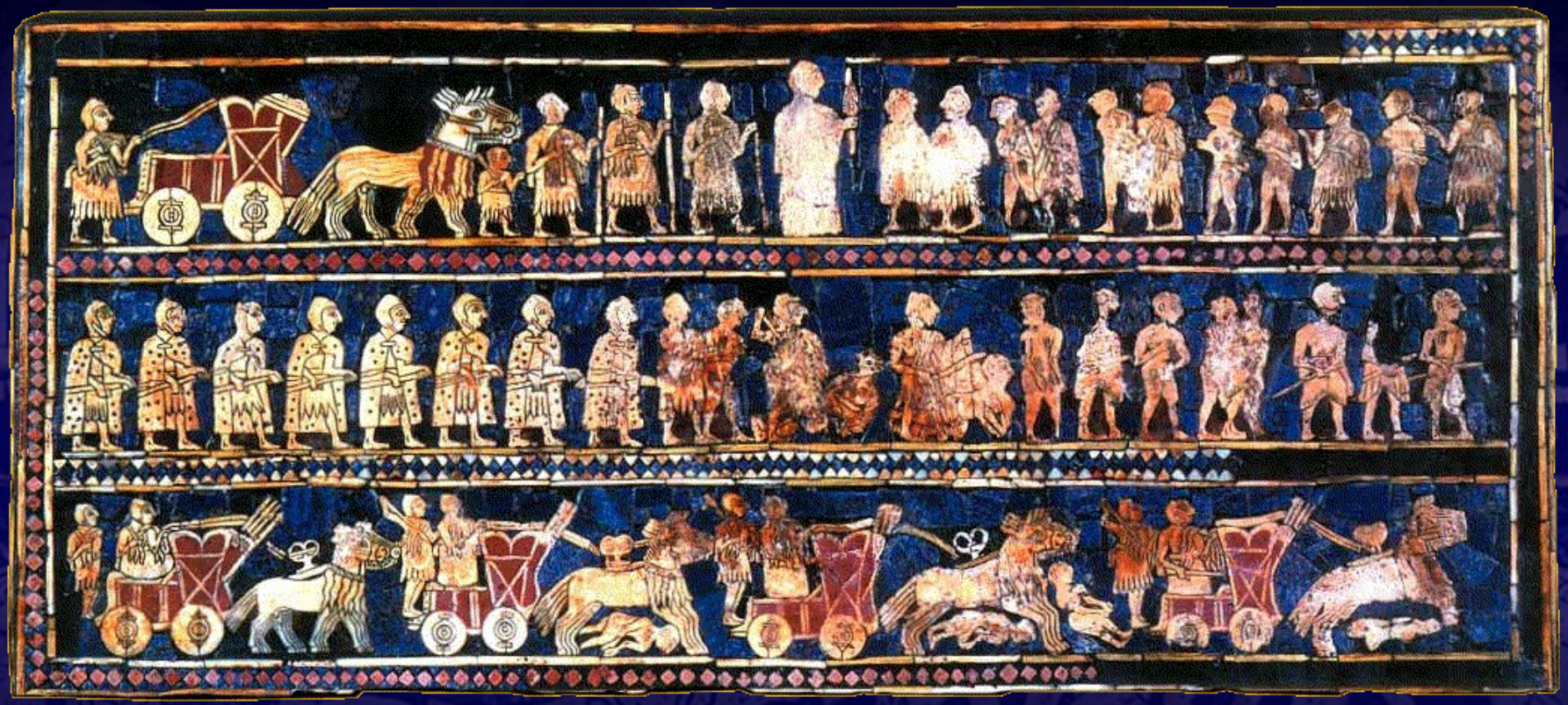

www.wikipedia.org

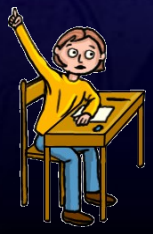

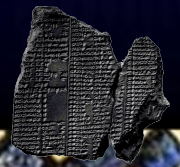

Réponds par écrit à la question
“Comment les habitants de la ville se défendent-ils ?”

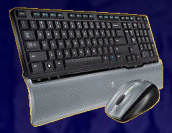

Saisis ta réponse.

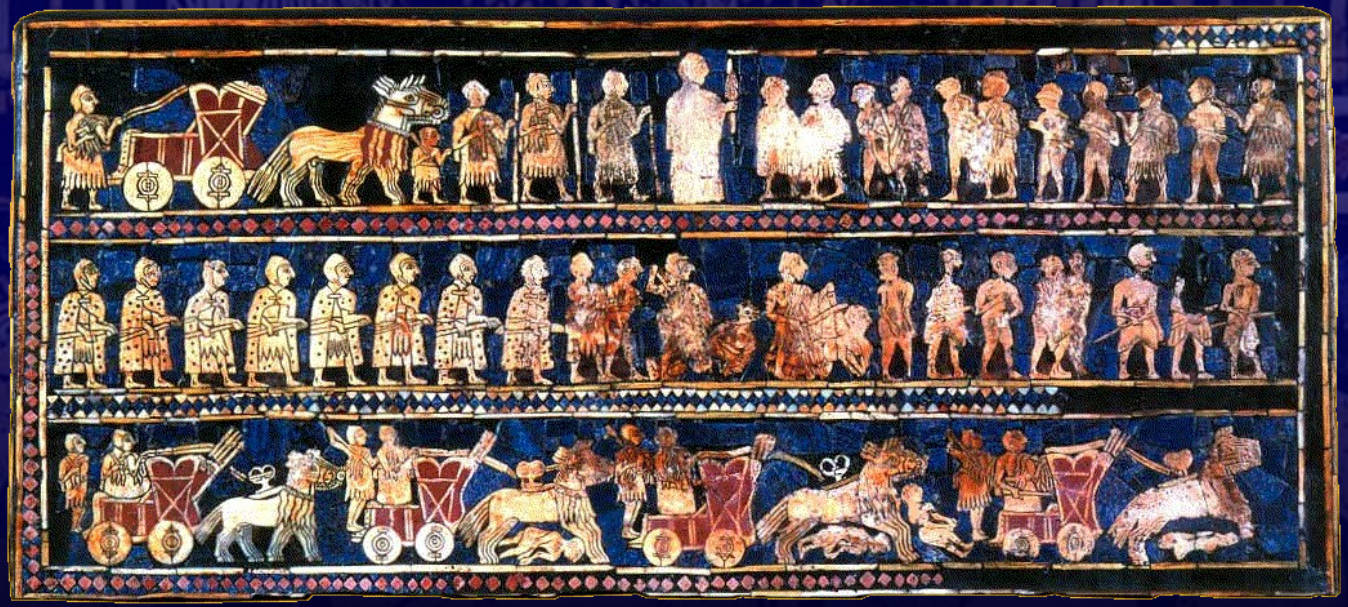

www.wikipedia.org

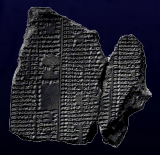

© Marie Desmares

Voici la correction

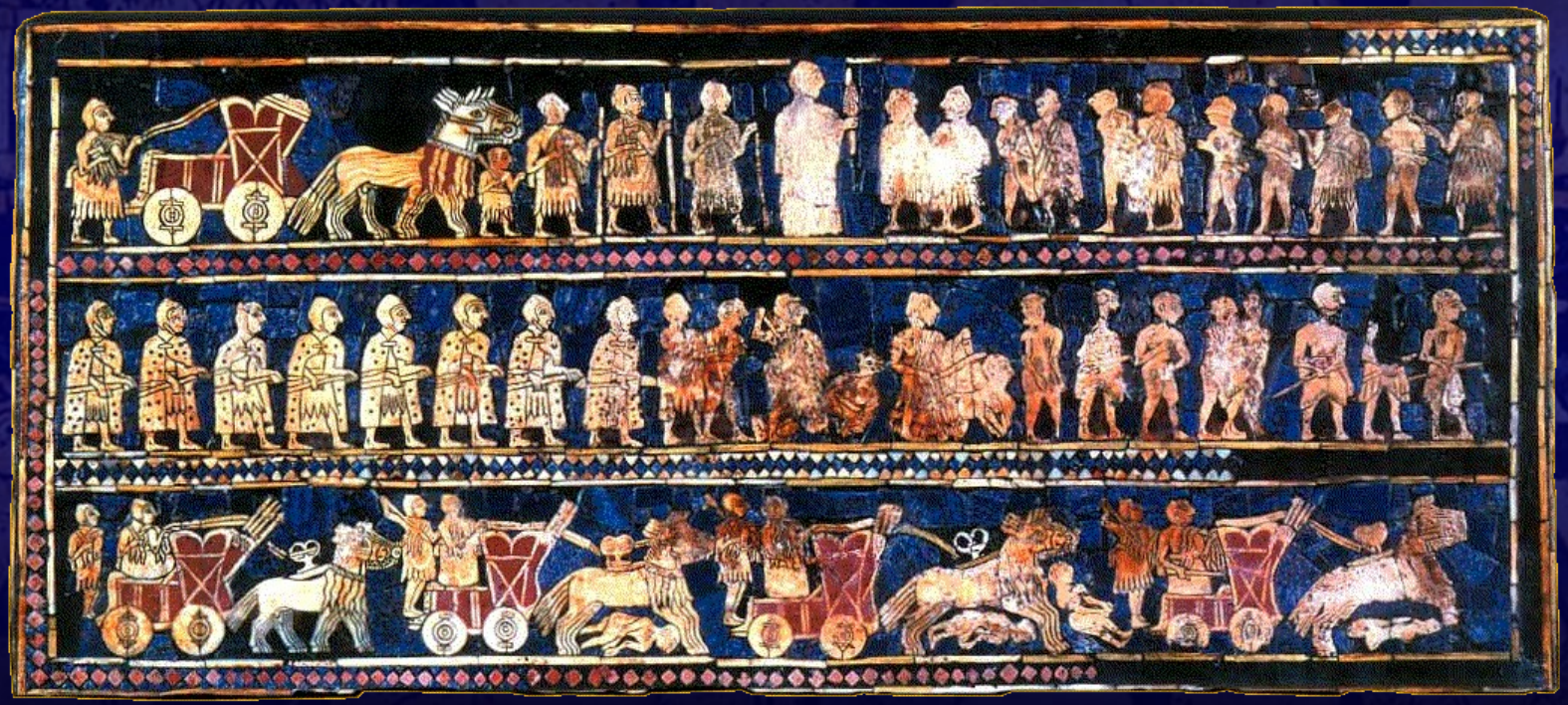

Les habitants de la ville sont défendus par des soldats et les remparts.

www.wikipedia.org

© Marie Desmares

De quelles activités vivent les habitants de Ur ? Où trouvent-ils leur nourriture ? Pour répondre, surligne d'abord les mots-clés.

Ur était peuplée d'environ 30 000 habitants. Ur était traversée de canaux pour arroser les terres cultivées ou évacuer l'eau des crues de l'Euphrate. On empruntait des boulevards, des rues et des ruelles qui conduisaient aux bâtiments publics et religieux, à un dédale de maisons serrées, avec ça et là des petits temples, des écoles, des boutiques, des ateliers. Des artisans fabriquaient des lainages renommés qui étaient vendus jusque dans les terres lointaines.

D'après Joan Goodnick, "Les cités royales des pays de la Bible reconstituées", Dossiers d'archéologie, n°210, 1995

© Marie Desmares

Voici la correction des mots à surligner

Ur était peuplée d'environ 30 000 habitants. Ur était traversée de canaux pour arroser les terres cultivées ou évacuer l'eau des crues de l'Euphrate. On empruntait des boulevards, des rues et des ruelles qui conduisaient aux bâtiments publics et religieux, à un dédale de maisons serrées, avec ça et là des petits temples, des écoles, des boutiques, des ateliers. Des artisans fabriquaient des lainages renommés qui étaient vendus jusque dans les terres lointaines.

D'après Joan Goodnick, "Les cités royales des pays de la Bible reconstituées", Dossiers d'archéologie, n°210, 1995

© Marie Desmares

Réponds par écrit à la question "De quelles activités vivent les habitants de Ur ? Où trouvent-ils leur nourriture ? "

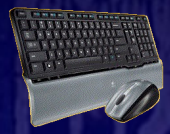

Saisis ici ta réponse.

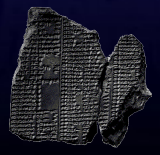

© Marie Desmares

Voici la correction

Les habitants de Ur vivent de l'artisanat et du commerce (présence des ports et du canal).

La ville est entourée de champs, exploités par des paysans vivant dans des villages.

© Marie Desmares

Tu es un marchand égyptien venu à Ur pour faire du commerce. De retour dans ta famille, raconte ta visite.

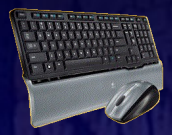

Saisis ici ta réponse.

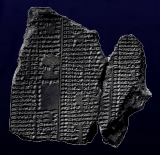

© Marie Desmares

Voici la correction

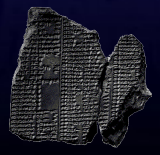

Ur est une puissante cité-état de Mésopotamie. Elle est gouvernée par le roi Ur-Nammu, qui honore les dieux protecteurs de sa cité dans une immense ziggourat. La ville est entourée de remparts et est défendue par des soldats. Les habitants de la ville vivent de l'artisanat et du commerce. Les autres habitants de la cité habitent dans des villages et vivent de l'agriculture.

© Marie Desmares